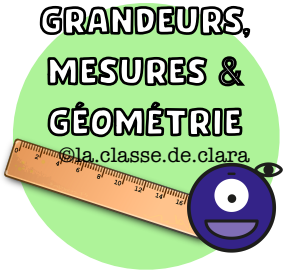

TEST DE VALIDATION

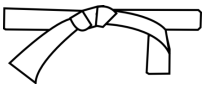

Ceinture blanche

Prénom :

.....

Compétence	NA	PA	A
Utiliser la règle correctement pour repasser sur des lignes.			
Reproduire un motif sur un quadrillage.			
Comprendre la notion de grandeurs (mm, cm et m).			

Exercice n°1 : Repasse sur les pointillés pour tracer les figures.

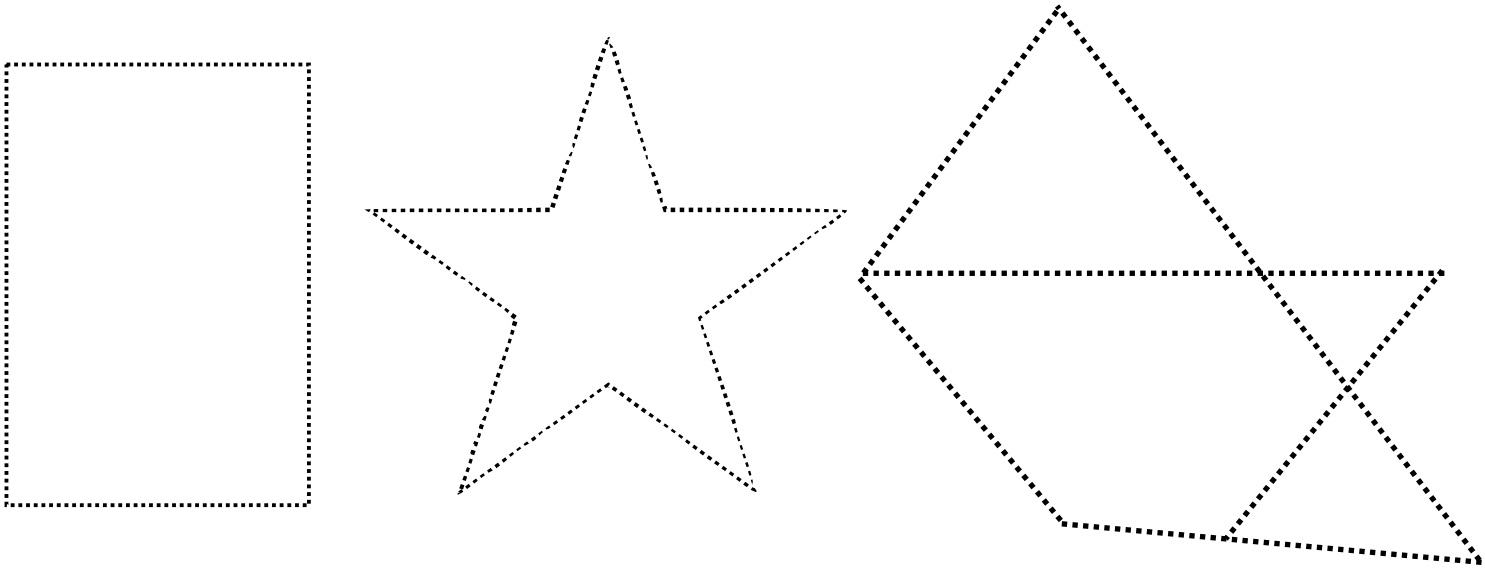

Exercice n°2 : Relie les points pour terminer la figure.

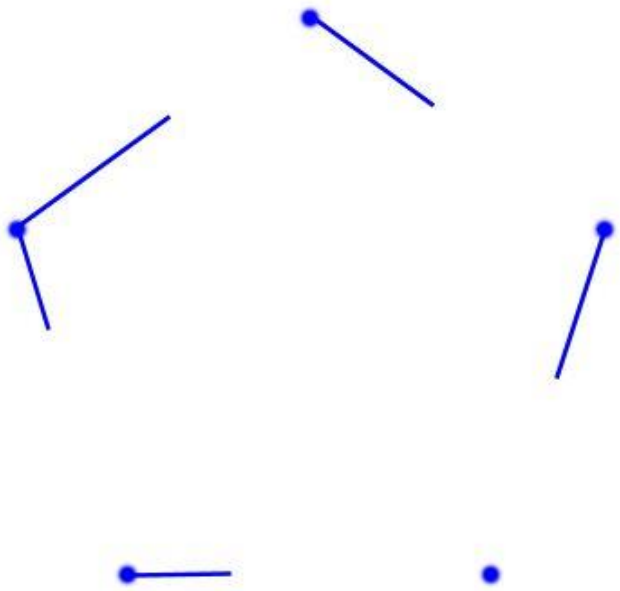

Exercice n°3 : Reproduis la figure dans le quadrillage vide.

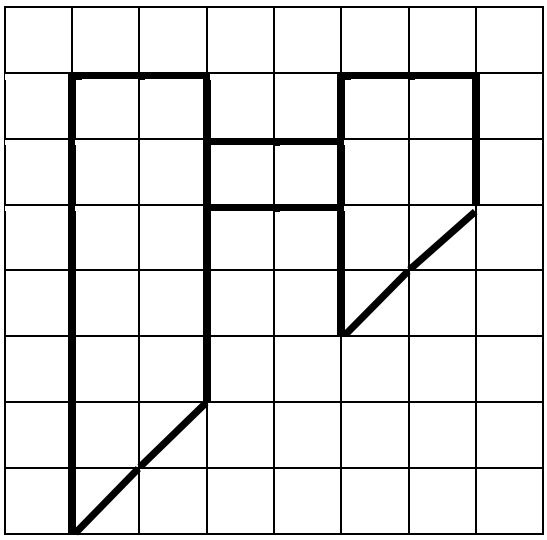

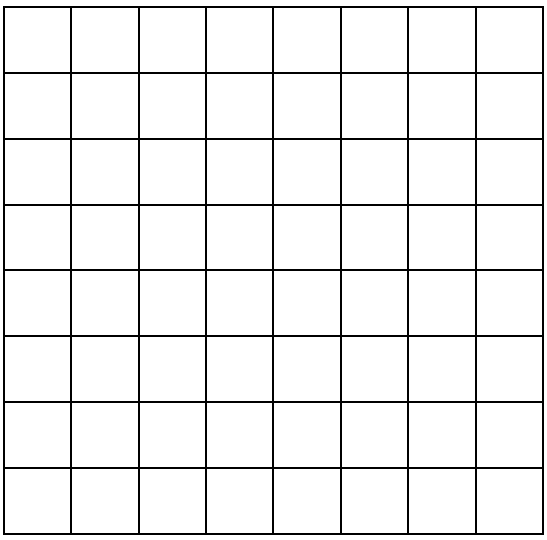

Exercice n°4 : Coche la bonne réponse.

	Se mesure en…		
	mm	cm	m
un éléphant			
une fourmi			
une règle			
une pyramide			
une maison			
un dé			
un cahier			