GRANDEURS, MESURES & GÉOMÉTRIE
©laclassedeclara

ÉVALUATION

Ceinture blanche

Prénom :

.....

Compétence	NA	PA	A
Situer des objets les uns par rapport aux autres : derrière/devant.			
Situer des objets les uns par rapport aux autres : sur / sous / entre.			
Utiliser la règle pour repasser sur des pointillés alignés.			

Exercice n°1

1.

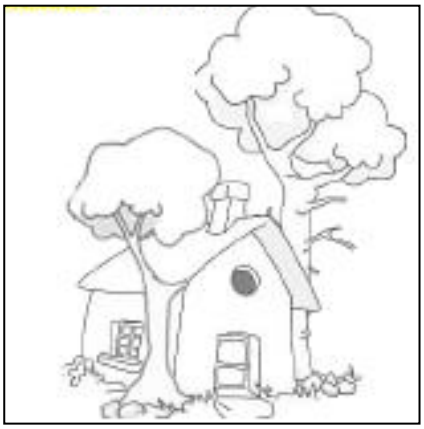

Colorie l'arbre qui se trouve derrière la maison.

2.

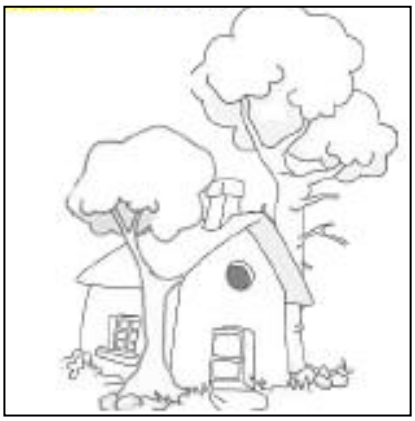

Colorie l'arbre qui se trouve devant la maison.

Exercice n°2

1.

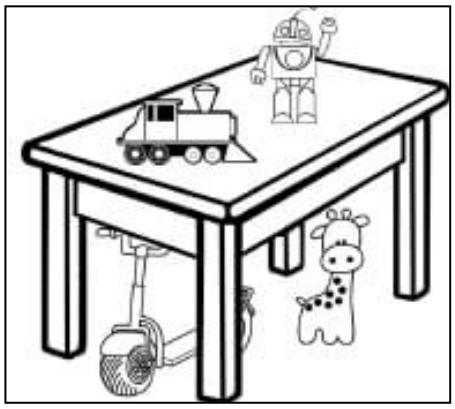

Colorie les objets qui se trouvent sous la table.

2.

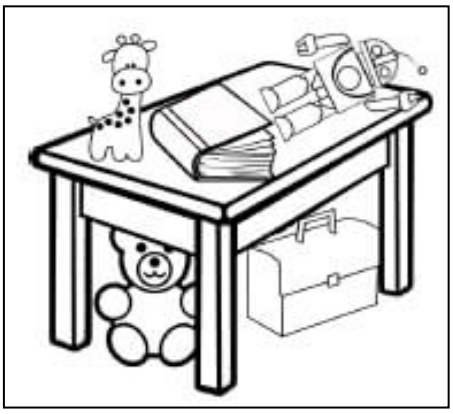

Colorie les objets qui se trouvent sur la table.

GRANDEURS, MESURES & GÉOMÉTRIE
©laclassedeclara

ÉVALUATION

Ceinture blanche

3.

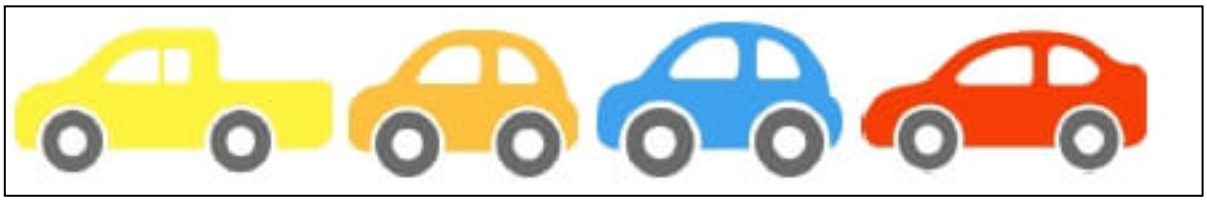

Entoure la voiture qui se trouve devant la voiture bleue.

4. Entoure la voiture qui se trouve entre la voiture orange et la voiture rouge .

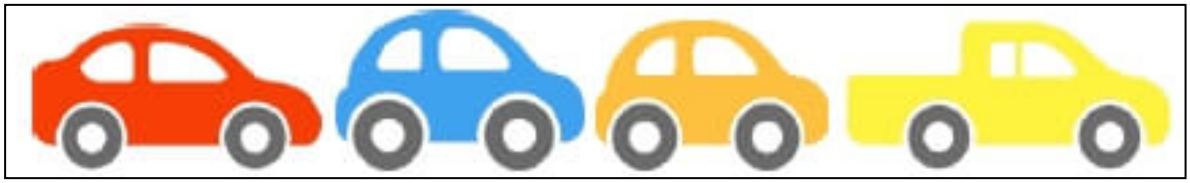

Exercice n°3 : Repasse sur les pointillés avec ta règle sans dépasser.

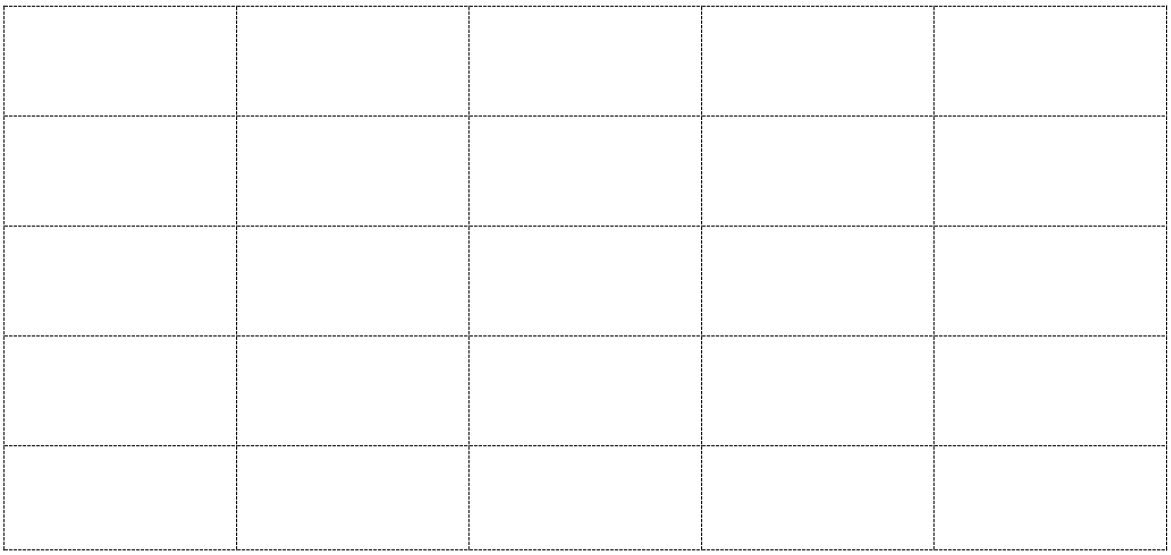

GRANDEURS, MESURES & GÉOMÉTRIE

©laclassedeclara

ÉVALUATION

Ceinture jaune

Prénom :

.....

Compétence	NA	PA	A
Utiliser la règle correctement pour relier les points.			
Reconnaître un carré, un rectangle, un triangle et un cercle.			
Reproduire un motif sur un quadrillage.			

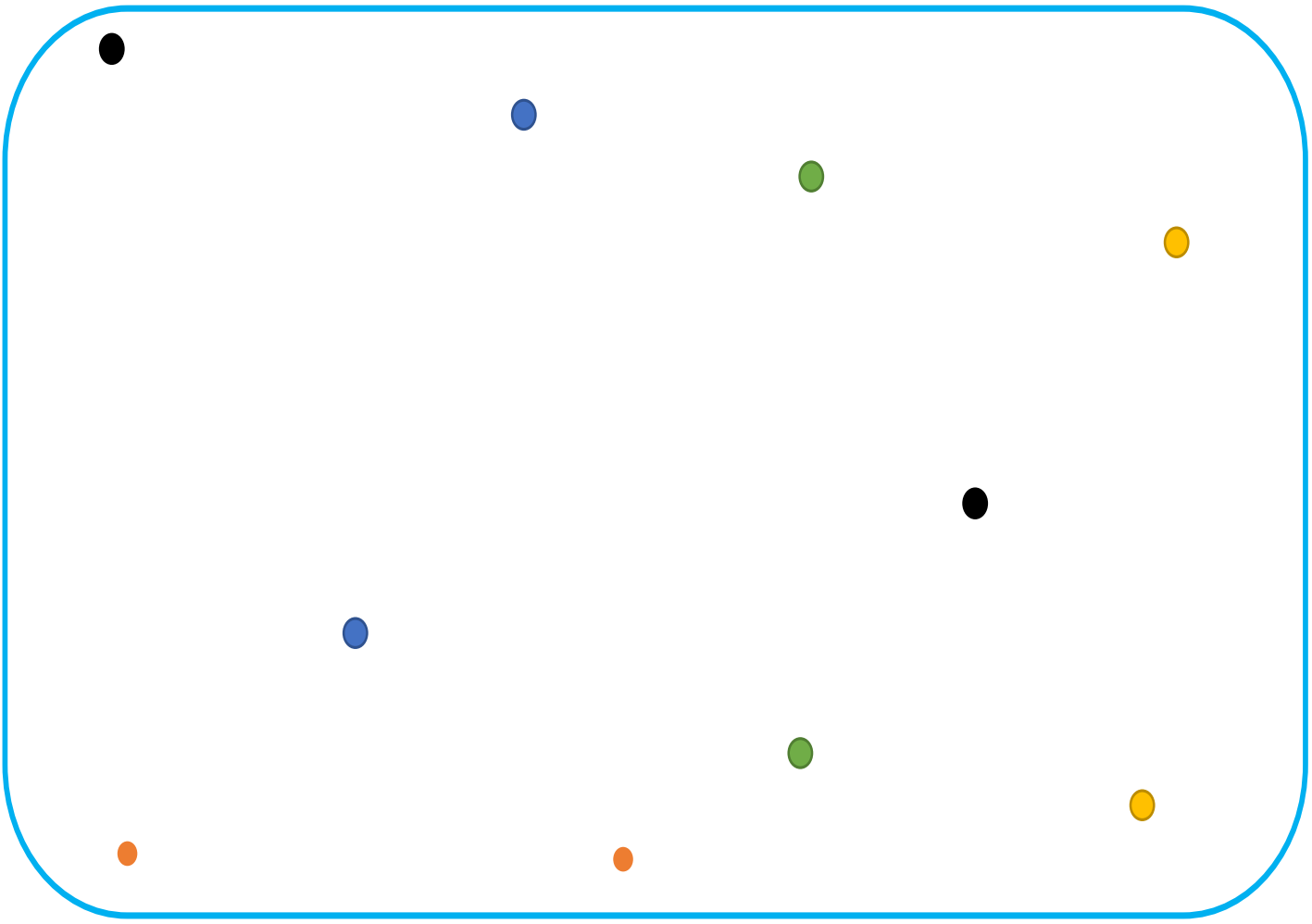

Exercice n°1 : Relis les points 2 par 2 en respectant les couleurs.

GRANDEURS, MESURES & GÉOMÉTRIE
©laclassedeclara

ÉVALUATION

Ceinture jaune

Exercice n°2 : Colorie les figures selon le code couleur.

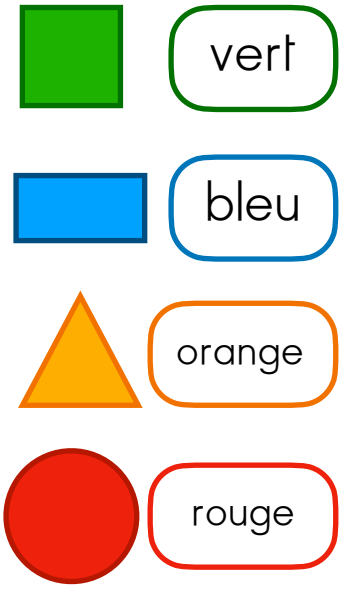

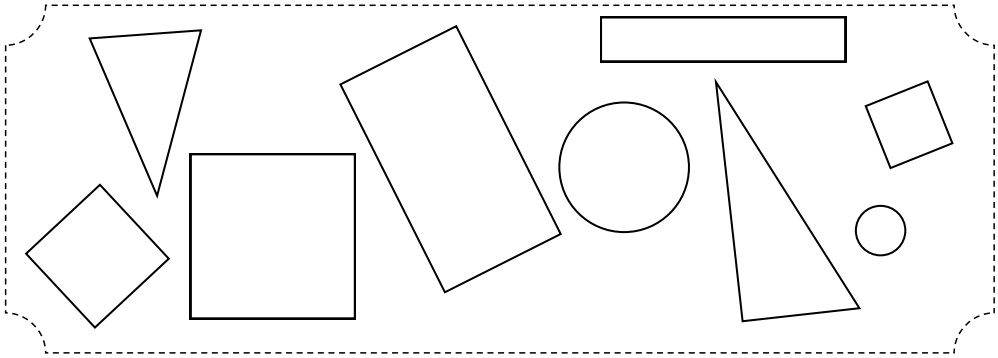

Exercice n°3 : Reproduis la figure dans le quadrillage vide.

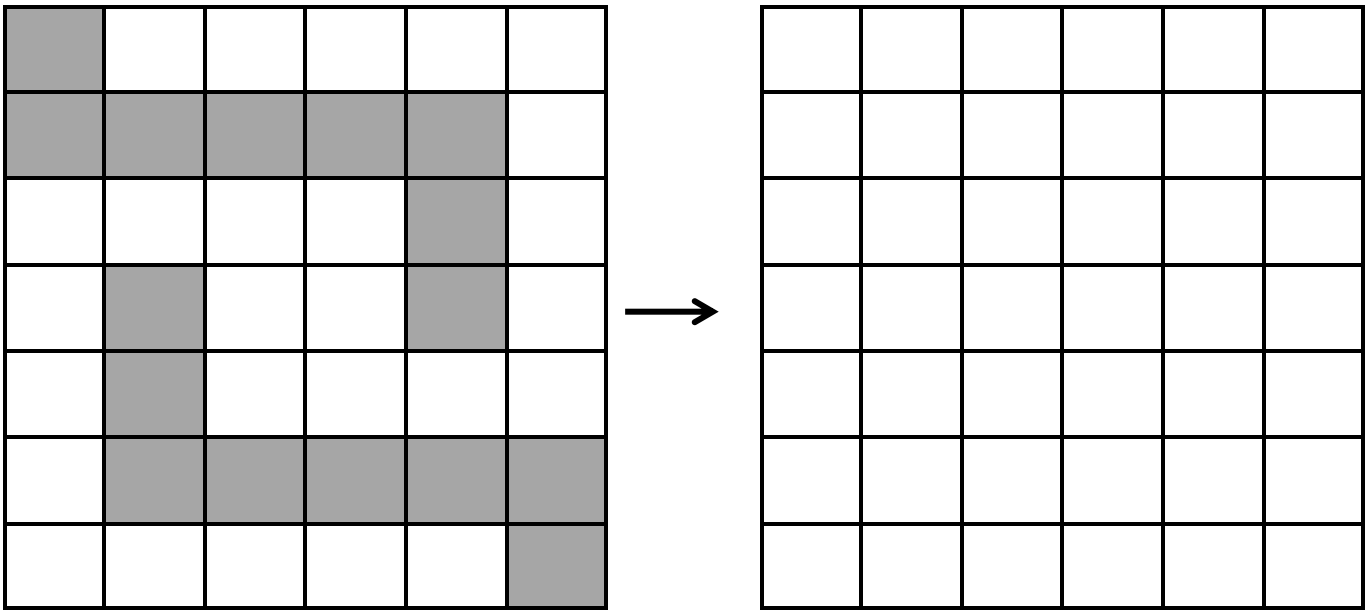

GRANDEURS, MESURES & GÉOMÉTRIE

©laclassedeclara

ÉVALUATION

Ceinture orange

Prénom :

.....

Compétence	NA	PA	A
Utiliser la règle correctement et proprement sa règle.			
Mesurer des segments avec la règle.			
Connaître la valeur des différentes pièces de monnaie.			

Exercice n°1 : Repasse sur les pointillés à la règle.

GRANDEURS, MESURES & GÉOMÉTRIE
©laclassedeclara

ÉVALUATION

Ceinture orange

Exercice n°2 : Entoure les segments qui mesurent 5 cm.

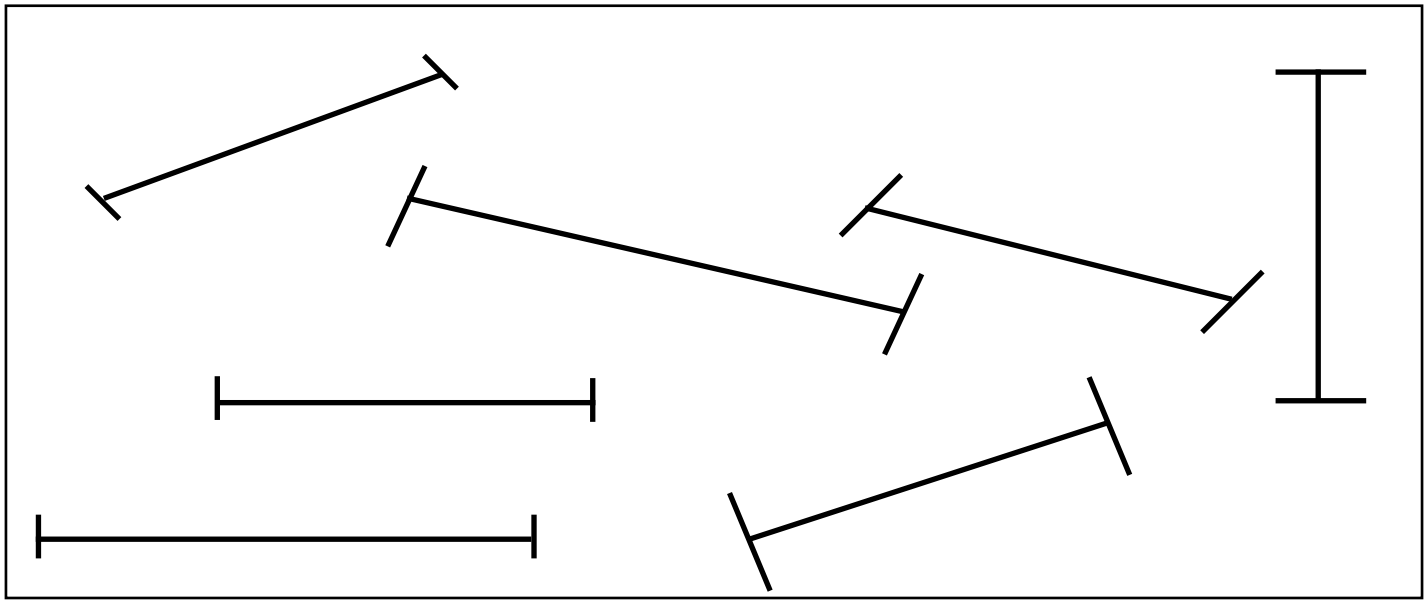

Exercice n°3 : Compte combien il y a de monnaie dans chaque rectangle.

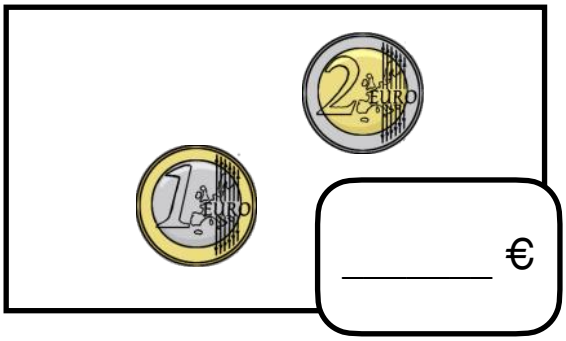

_____ €

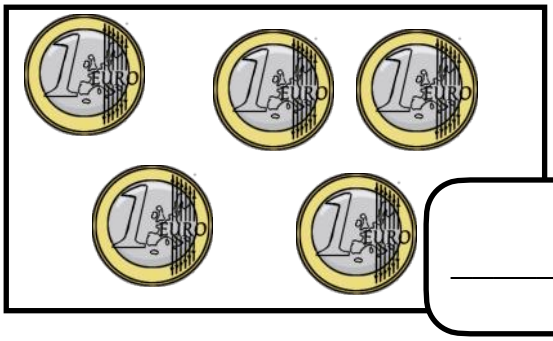

_____ €

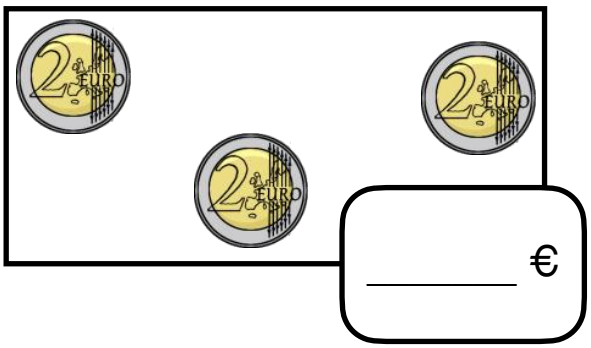

_____ €

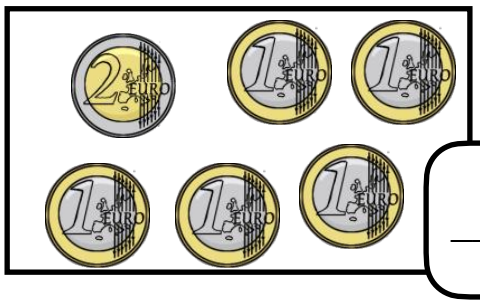

_____ €

GRANDEURS, MESURES & GÉOMÉTRIE
©laclassedeclara

ÉVALUATION

Ceinture rose

Prénom :

.....

Compétence	NA	PA	A
Utiliser la règle correctement et proprement sa règle.			
Associer une somme en monnaie à son prix d'achat.			
Se déplacer sur un quadrillage.			

Exercice n°1 : Relie les points dans l'ordre.

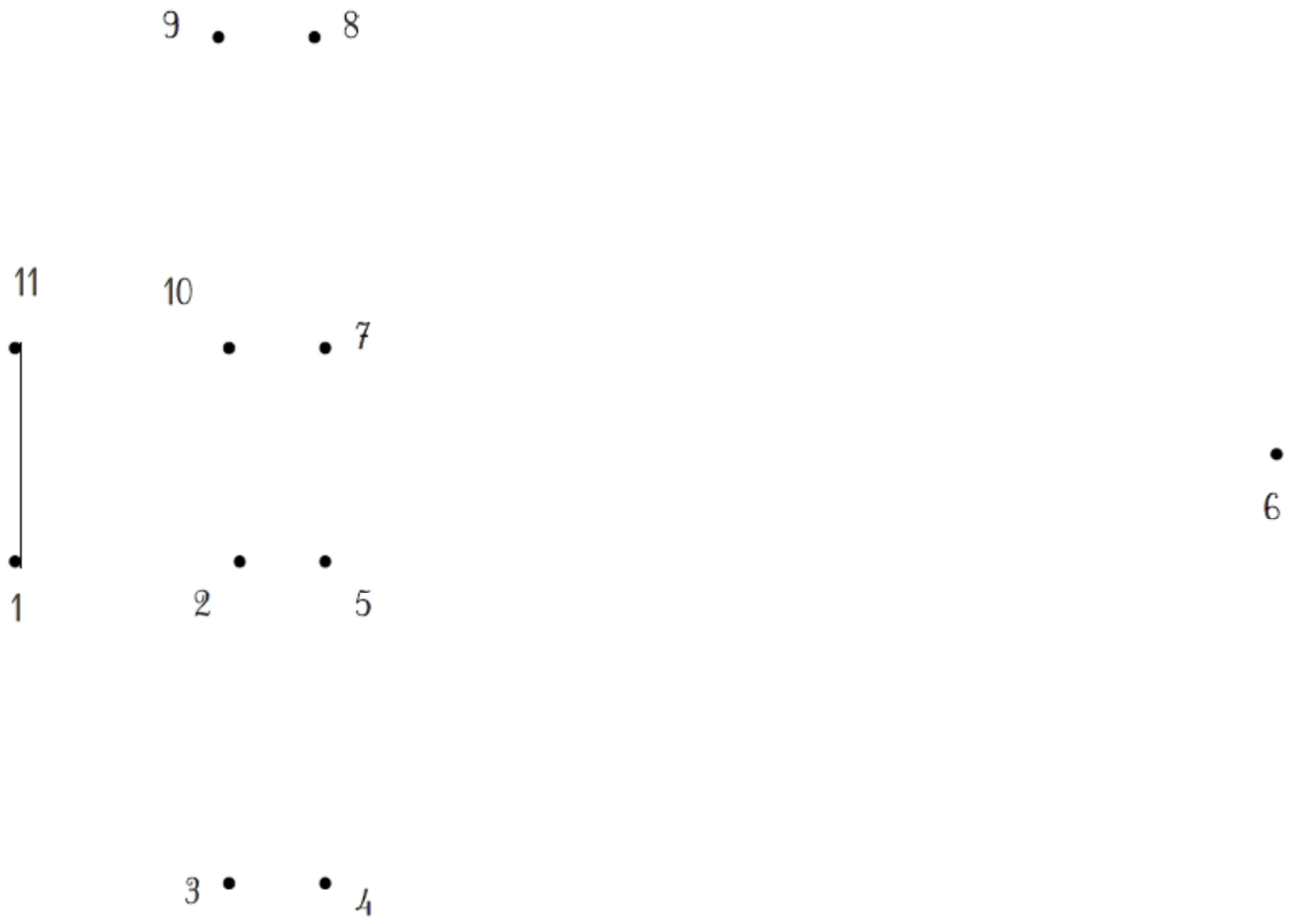

GRANDEURS, MESURES & GÉOMÉTRIE
©laclassedeclara

ÉVALUATION

Ceinture rose

Exercice n°2 : Relie chaque porte monnaie à l'objet que tu pourras acheter avec.

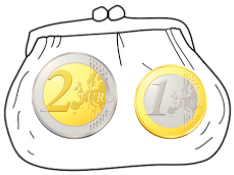

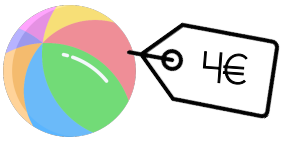

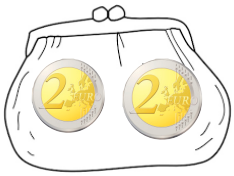

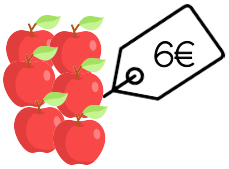

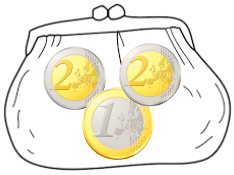

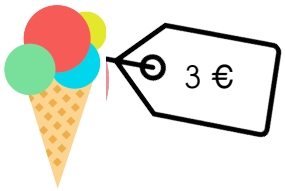

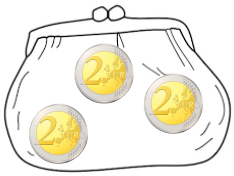

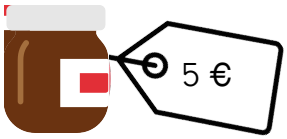

Exercice n°3 : Colorie la case sur laquelle tu tombes en suivant le trajet ci-dessous.

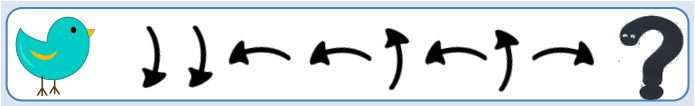

	1	2	3	4	5
A					
B					
C					
D					
E					
F					
G					
H					

Ecole de Crevette

GRANDEURS, MESURES & GÉOMÉTRIE
©laclassedeclara

ÉVALUATION

Ceinture verte

Prénom :

.....

Compétence	NA	PA	A
Se repérer sur un quadrillage.			
Connaître les représentations de l'heure.			
Reproduire une figure sur un quadrillage.			
Additionner la monnaie.			

Exercice n°1 : Indique où se trouve chaque animal.

	1	2	3	4	5
A					
B					
C					
D					
E					
F					
G					
H					

	(..... ; .....)
	(..... ; .....)
	(..... ; .....)
	(..... ; .....)
	(..... ; .....)
	(..... ; .....)

	(..... ; .....)
	(..... ; .....)
	(..... ; .....)
	(..... ; .....)
	(..... ; .....)
	(..... ; .....)

GRANDEURS, MESURES & GÉOMÉTRIE
©laclassedeclara

ÉVALUATION

Ceinture verte

Exercice n°2 : Relie chaque horloge à son heure.

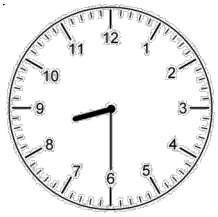
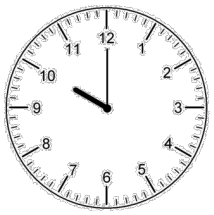
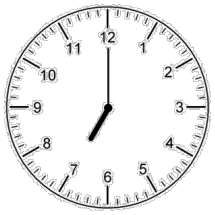
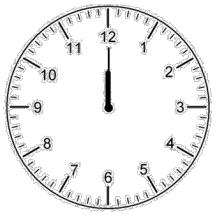

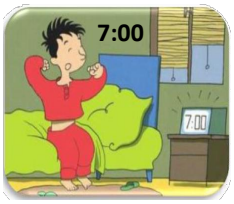

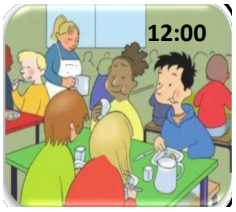

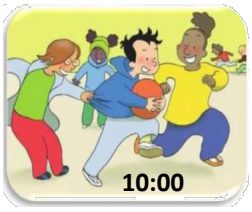

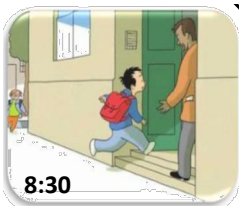

Exercice n°3 : Reproduis cette figure sur le quadrillage vierge.

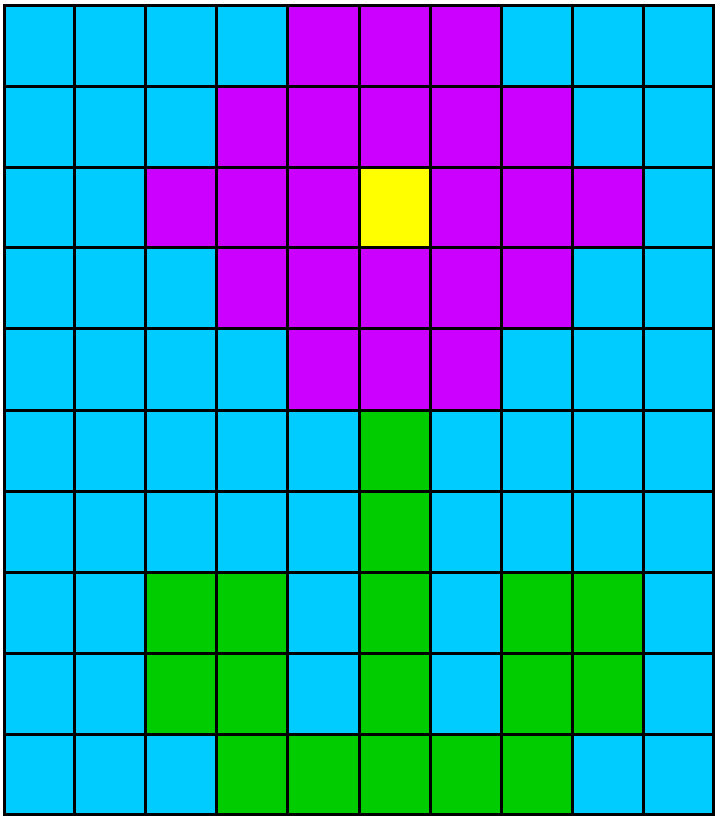

GRANDEURS, MESURES & GÉOMÉTRIE
©laclassedeclara

ÉVALUATION

Ceinture verte

Exercice n°4 : Indique ce que chaque porte-monnaie contient.

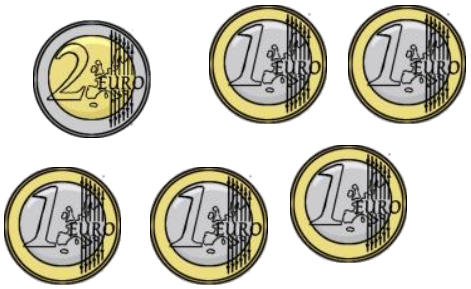

€

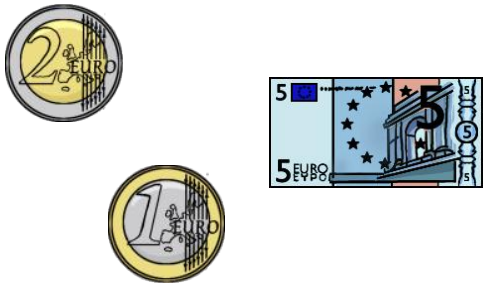

€

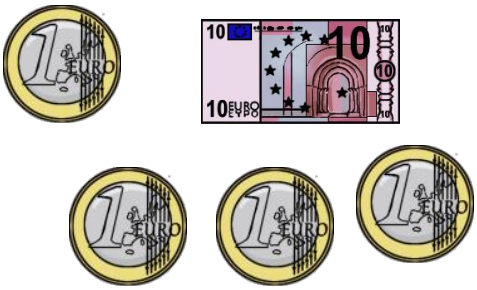

€

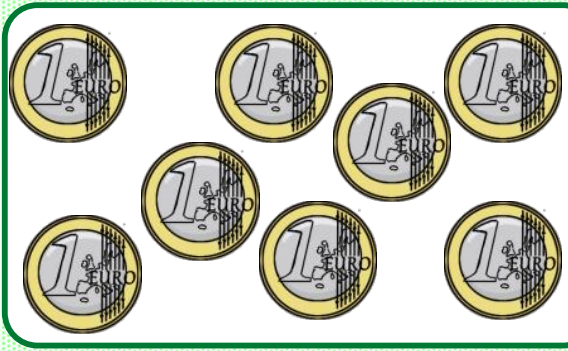

€

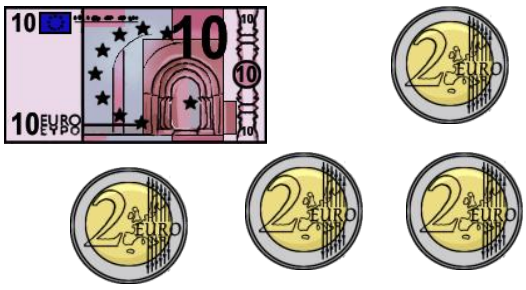

€

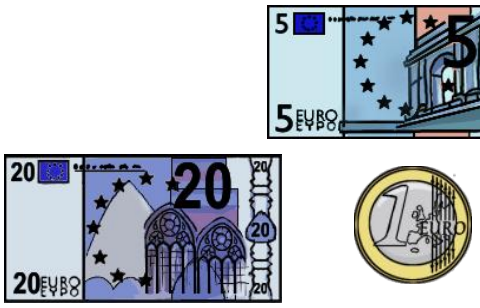

€

GRANDEURS, MESURES & GÉOMÉTRIE
©laclassedeclara

ÉVALUATION

Ceinture bleue

Prénom :

.....

Compétence	NA	PA	A
Reconnaître quelques solides.			
Connaître les représentations de l'heure.			
Reproduire une figure sur un quadrillage.			

Exercice n°1 : Colorie la bonne réponse.

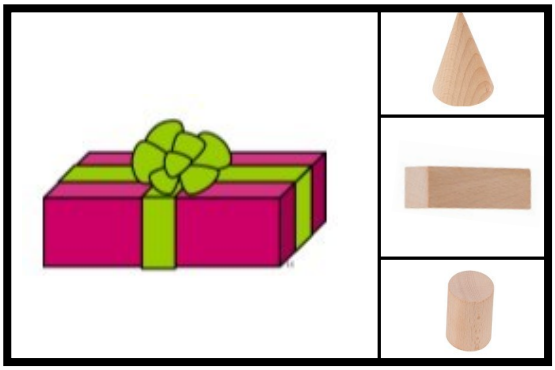

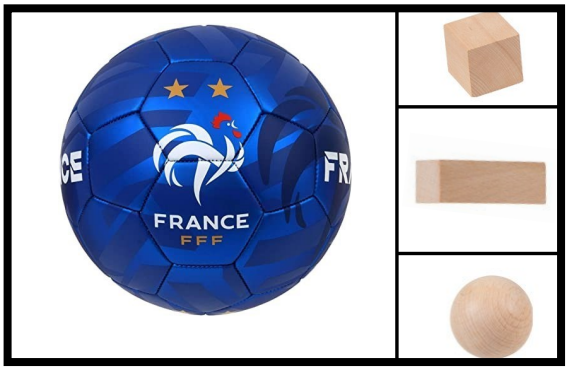

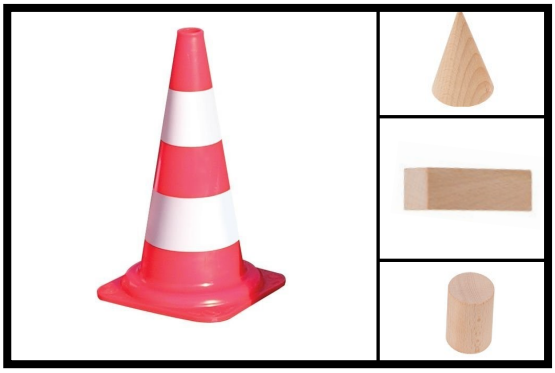

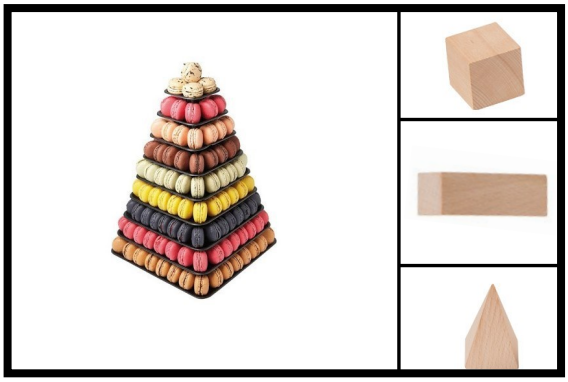

Exercice n°2 : Complète en indiquant l'heure de chaque horloge.

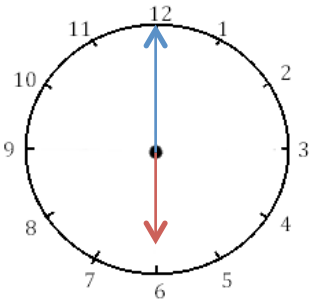

Il est _____.

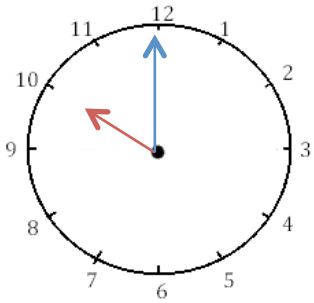

Il est _____.

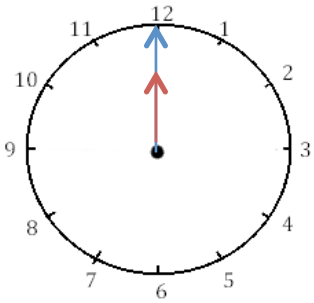

Il est _____.

GRANDEURS, MESURES & GÉOMÉTRIE

©laclassedeclara

ÉVALUATION

Ceinture bleue

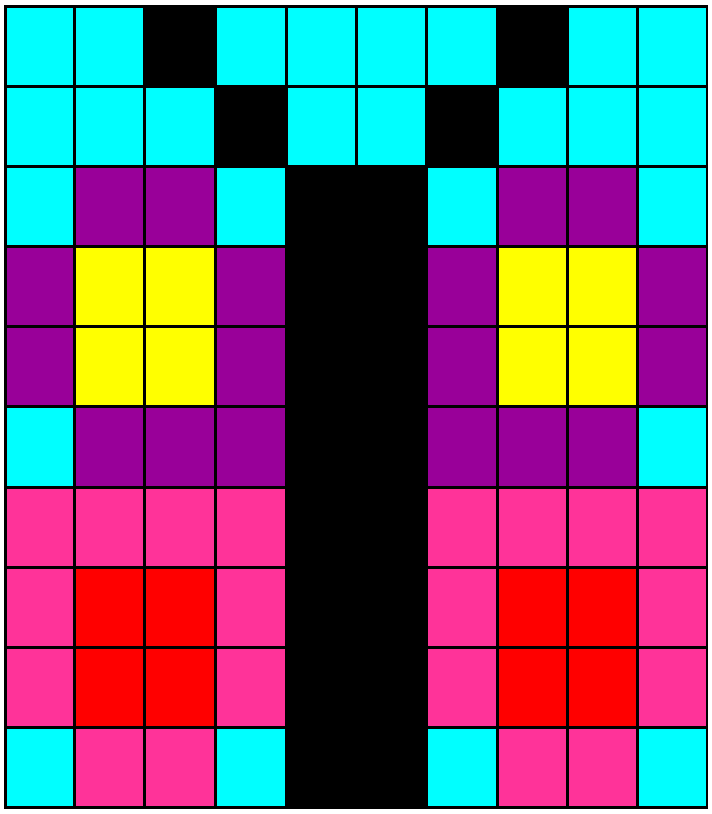

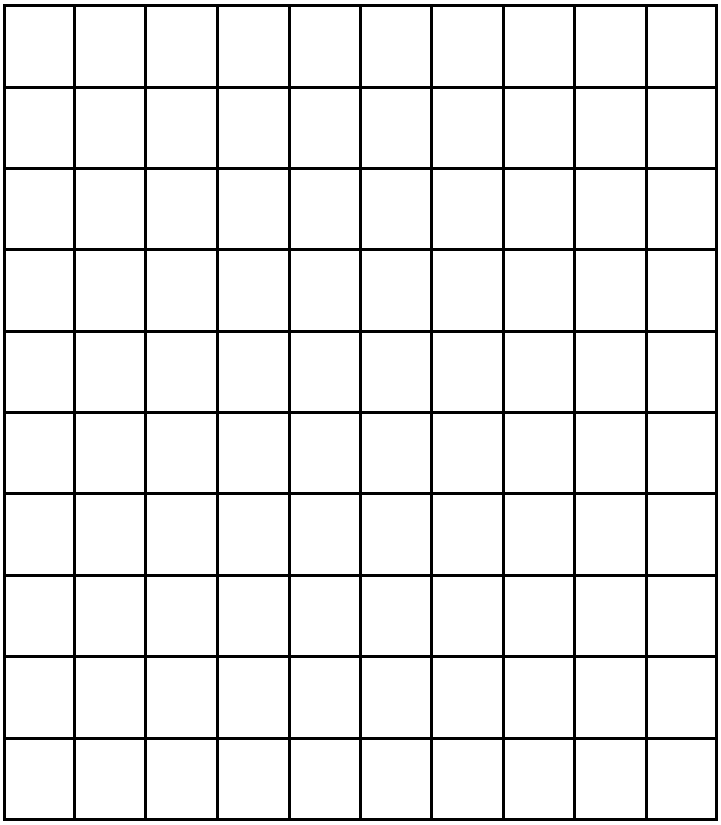

Exercice n°3 : Reproduis cette figure sur le quadrillage vierge.

GRANDEURS, MESURES & GÉOMÉTRIE
©laclassedeclara

ÉVALUATION

Ceinture violette

Prénom :

.....

Compétence	NA	PA	A
Distinguer les grammes et les kilogrammes.			
Comprendre la notion de masse.			
Savoir lire l'heure.			

Exercice n°1 : Colorie la bonne réponse.

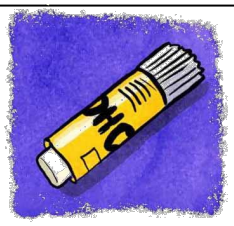

g	kg

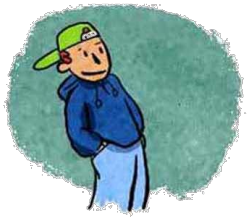

g	kg

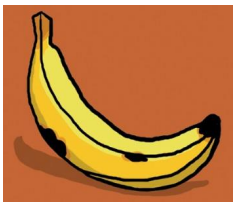

g	kg

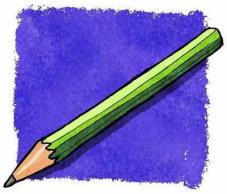

g	kg

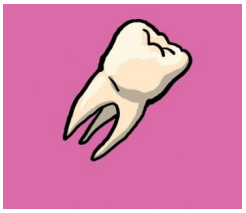

g	kg

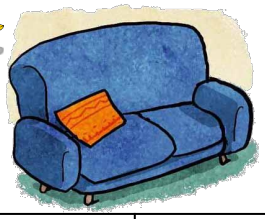

g	kg

Exercice n°2 : Colorie la bonne réponse.

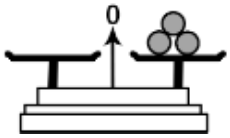

1 Combien faut-il de balles ?

1	3	5

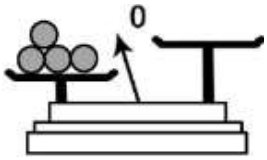

3 Combien faut-il de balles ?

2	4	6

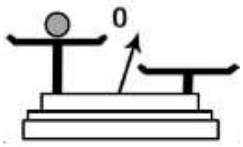

2 Combien faut-il de balles ?

0	1	2

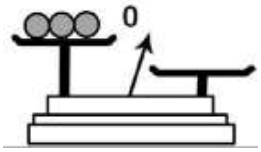

4 Combien faut-il de balles ?

1	3	5

GRANDEURS, MESURES & GÉOMÉTRIE
©laclassedeclara

ÉVALUATION

Ceinture violette

Exercice n°3 : Indique l'heure.

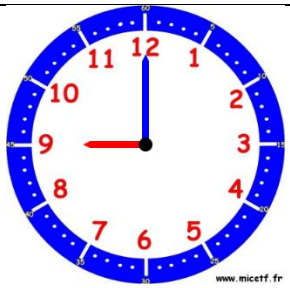

Il est.....h

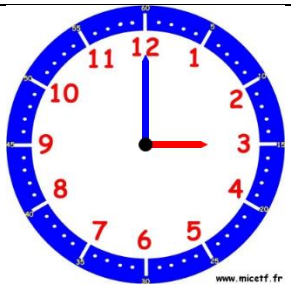

Il est.....h

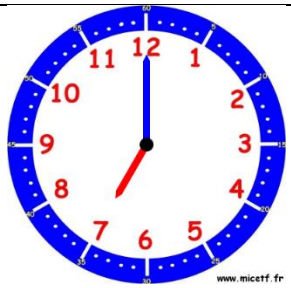

Il est.....h

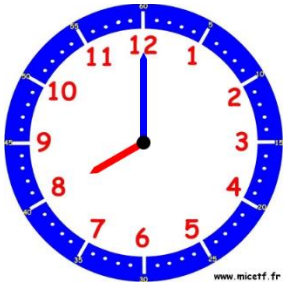

Il est.....h

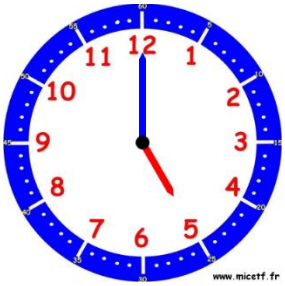

Il est.....h

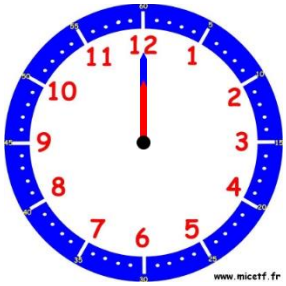

Il est.....h

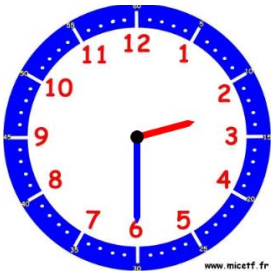

Il est.....h....min

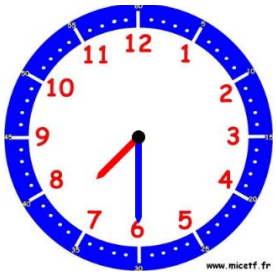

Il est.....h....min

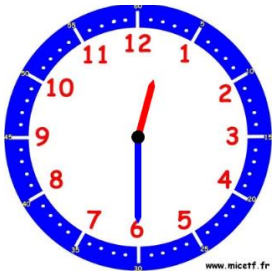

Il est.....h....min

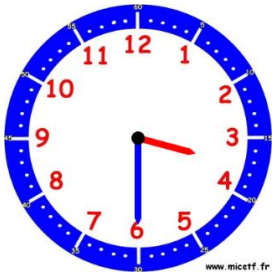

Il est.....h....min

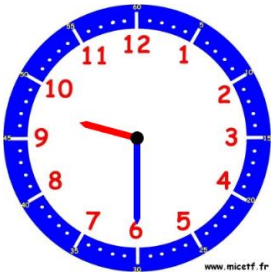

Il est.....h....min

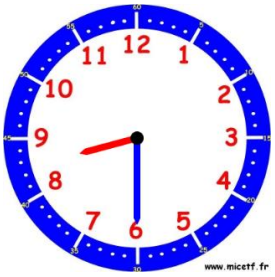

Il est.....h....min

GRANDEURS, MESURES & GÉOMÉTRIE
©laclassedeclara

ÉVALUATION

Ceinture rouge

Compétence	NA	PA	A
Lire et représenter l'heure.			
Reproduire une figure sur quadrillage.			

Prénom :

.....

Exercice n°1 : Indique l'heure ou complète avec les aiguilles.

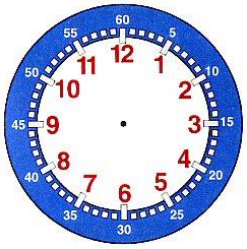

Il est 5 h

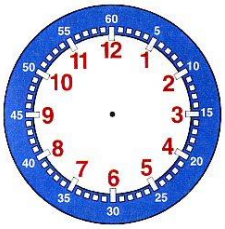

Il est 11 h

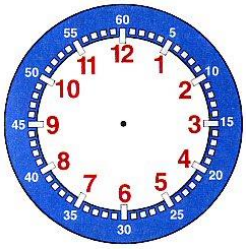

Il est 6 h

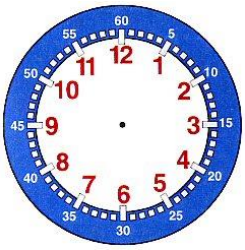

Il est 1 h

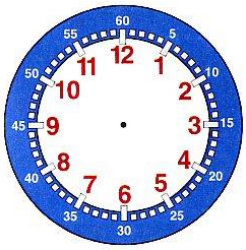

Il est 4 h

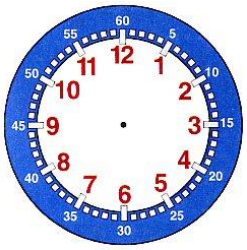

Il est 3 h

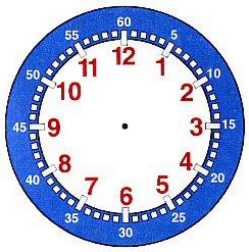

Il est 5h30.

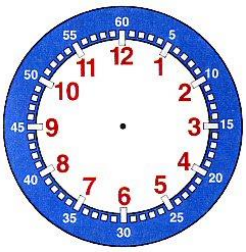

Il est 9h30.

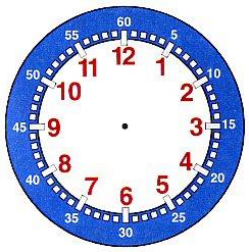

Il est 3h30.

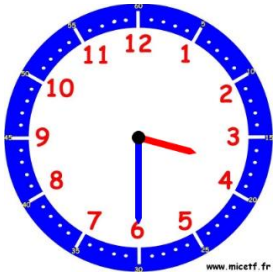

Il est.....h....min

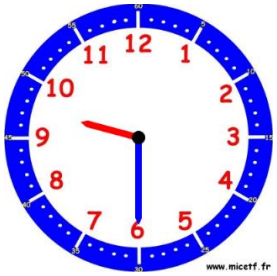

Il est.....h....min

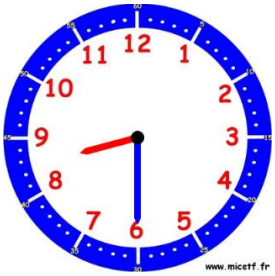

Il est.....h....min

GRANDEURS, MESURES & GÉOMÉTRIE

©laclassedeclara

ÉVALUATION

Ceinture rouge

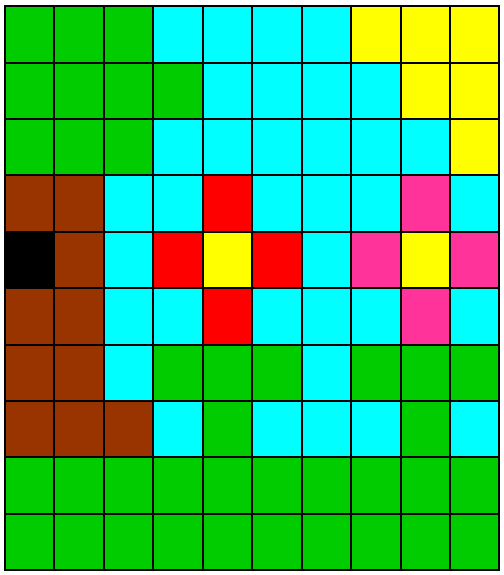

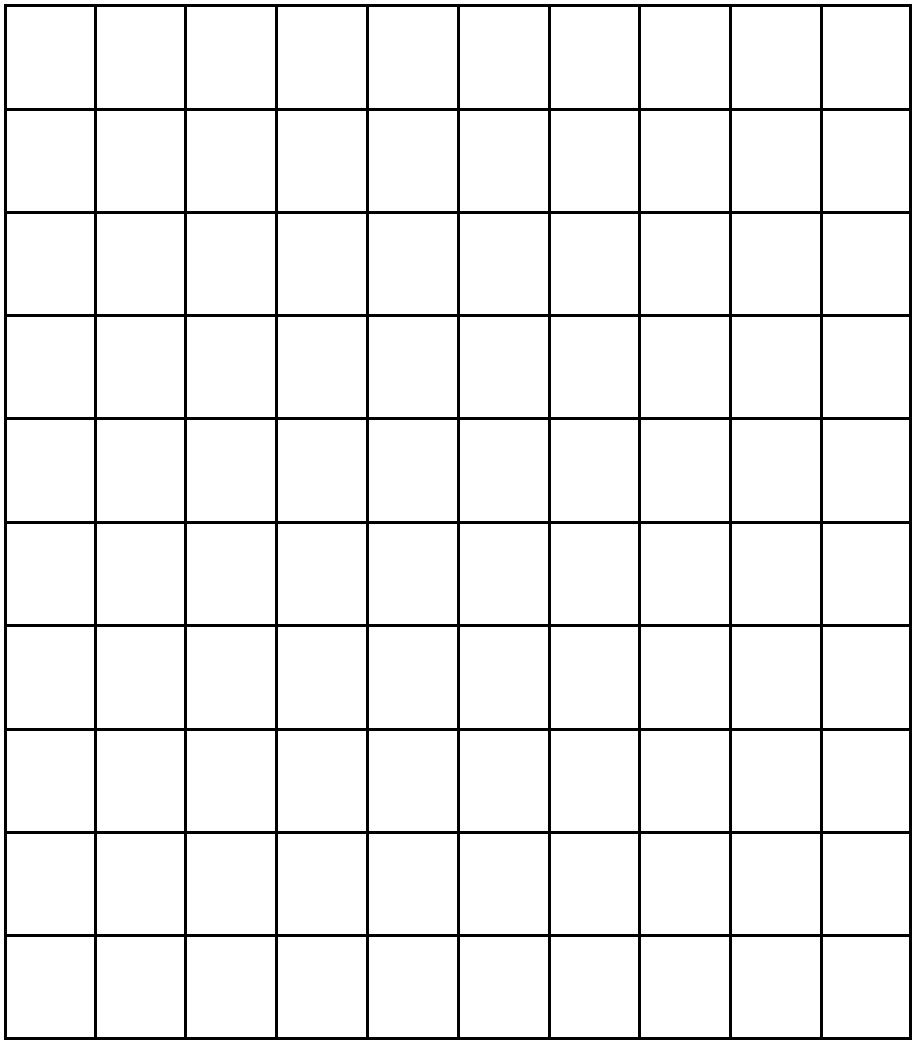

Exercice n°2 : Reproduis la figure sur le quadrillage vierge.